7.

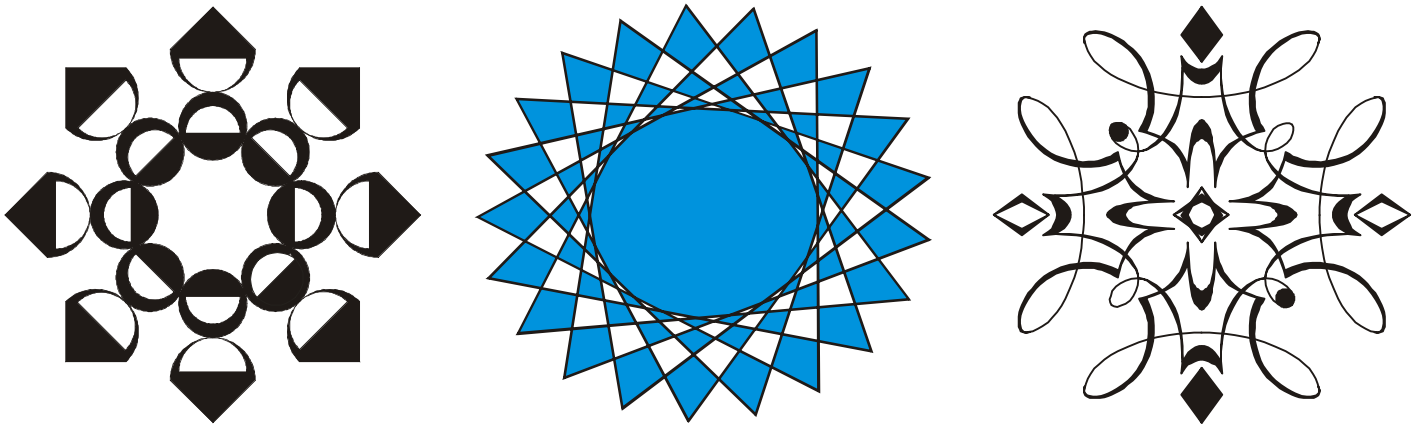

Jen jeden z obrázků je středově souměrný. U všech ostatních chyba, najdi ji.

7.

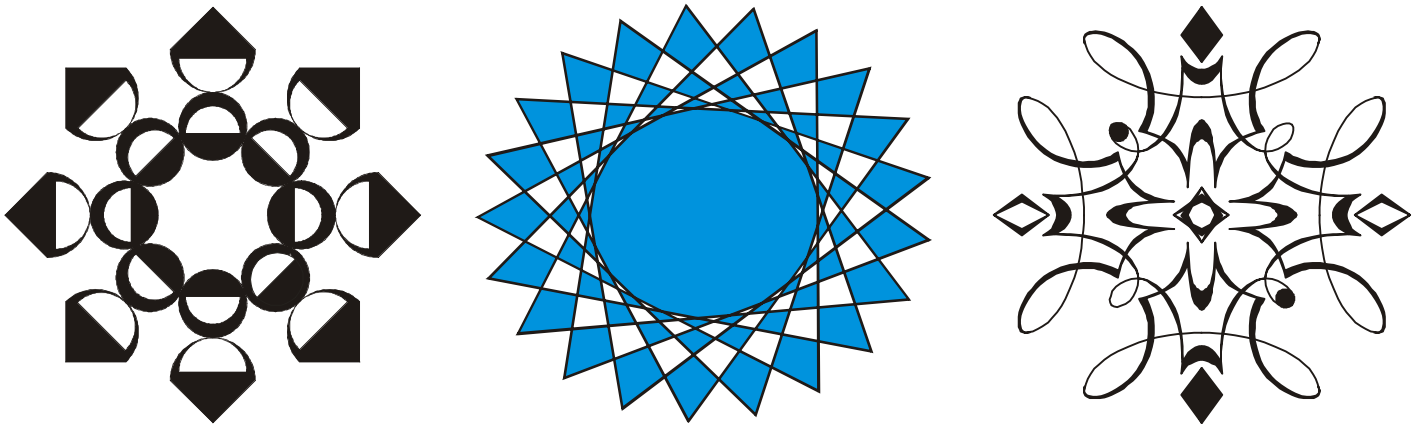

Jen jeden z obrázků je středově souměrný. U všech ostatních chyba, najdi ji.

7.

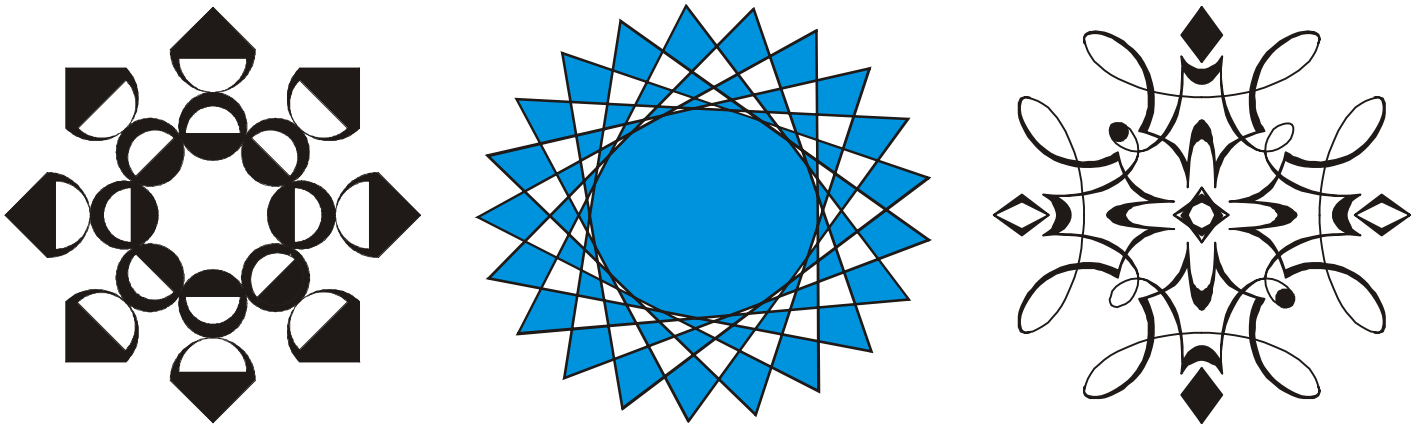

Jen jeden z obrázků je středově souměrný. U všech ostatních chyba, najdi ji.

7.

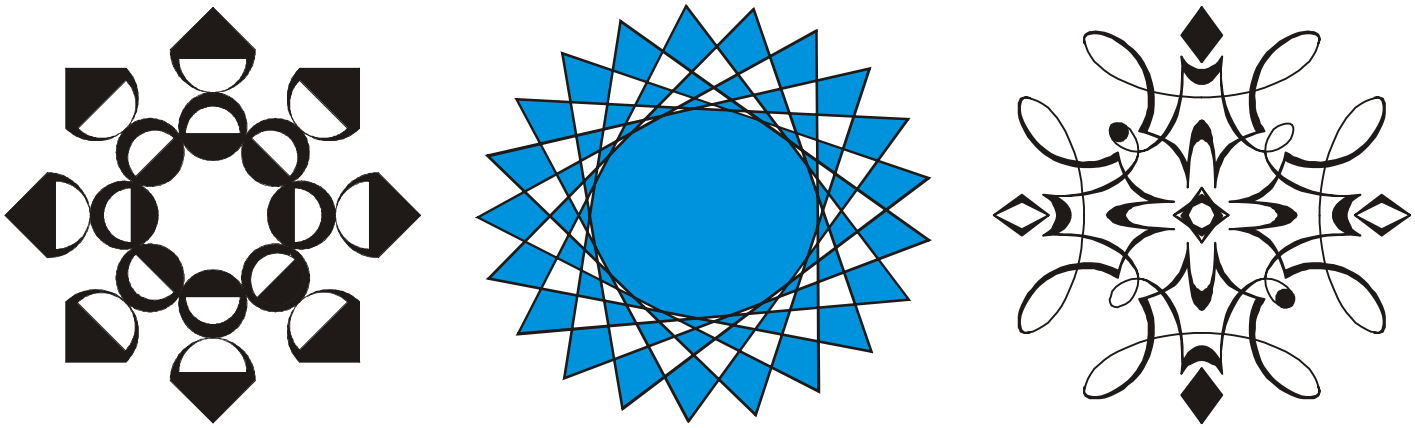

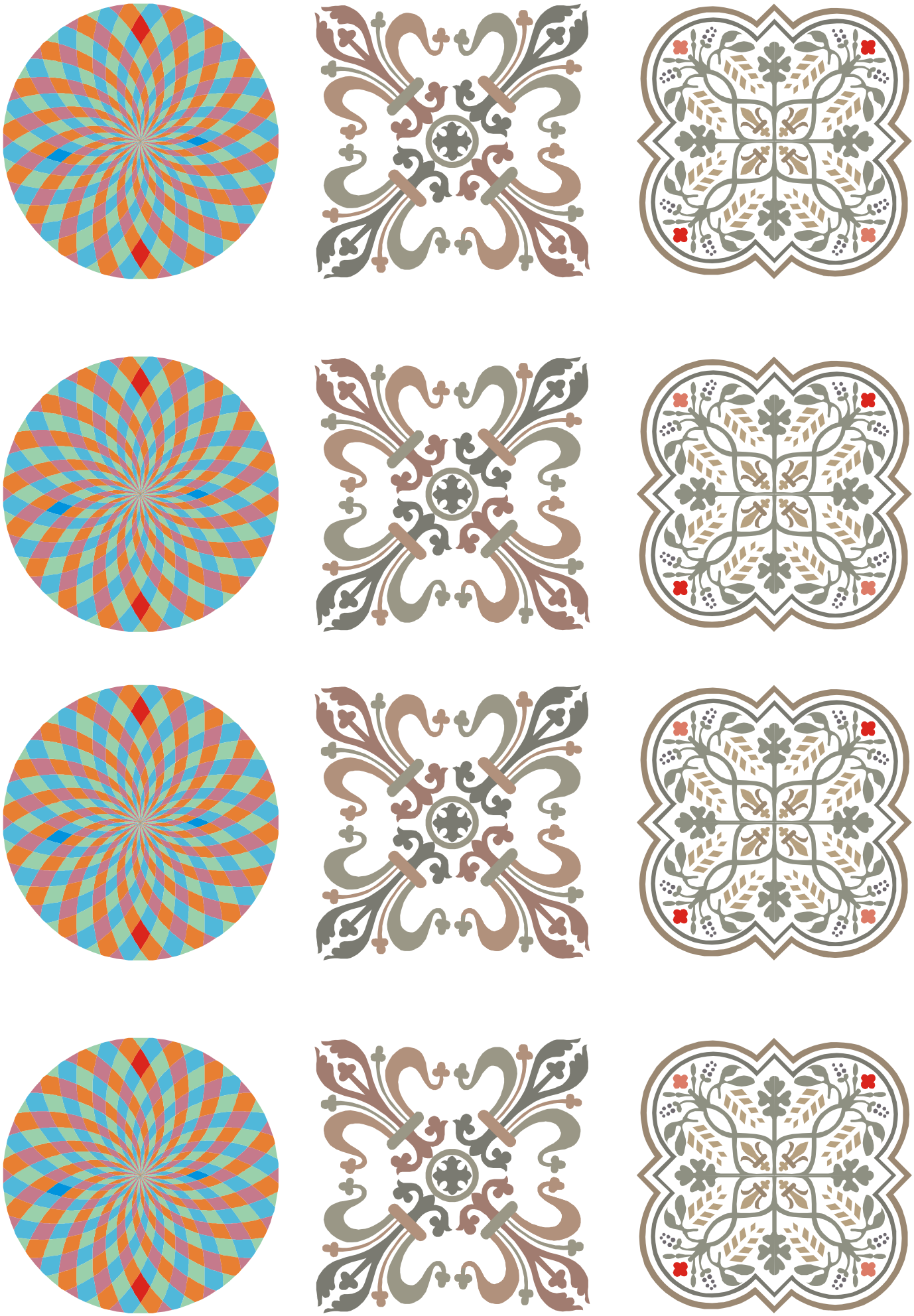

Jen jeden z obrázků je středově souměrný. U všech ostatních chyba, najdi ji.